Nom prénom :

CYCLE 1

OBSERVATION GUIDÉE

Que voit-on dans les oeuvres exposées ?

Entoure l'oeuvre que représente une tête. On dit que c'est un portrait.

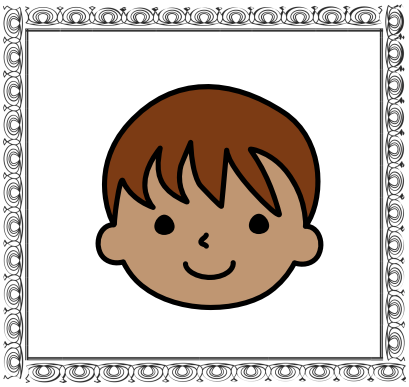

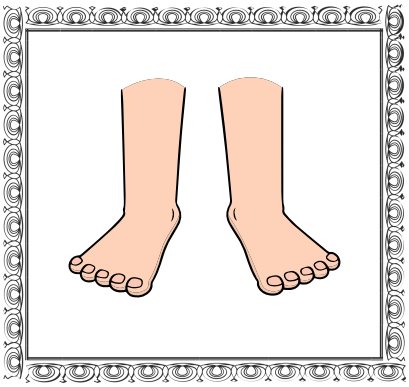

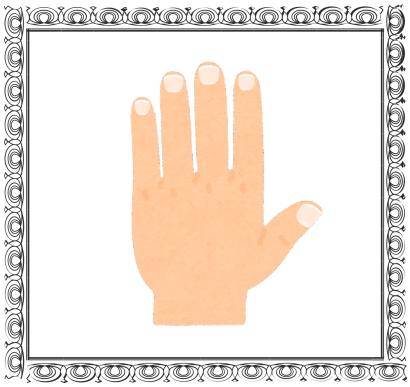

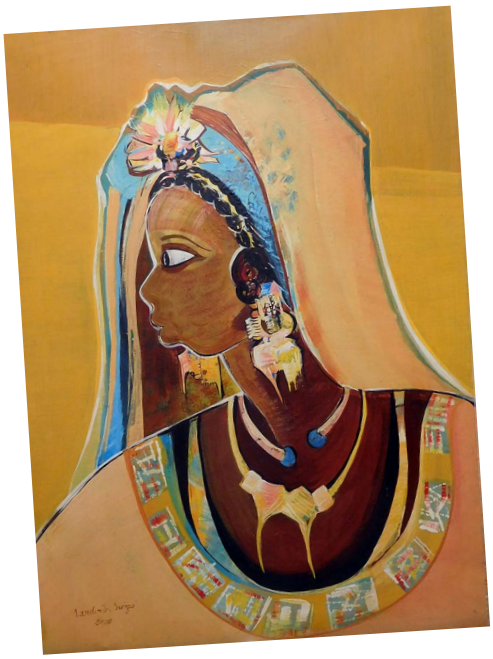

Je nomme les parties du corps

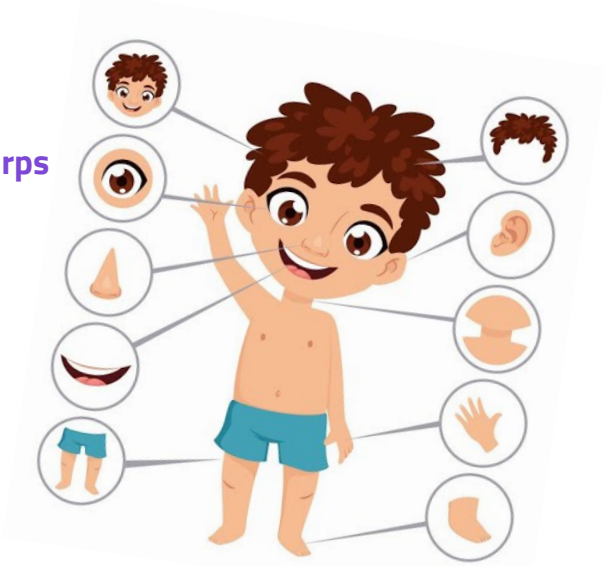

Entoure ce que porte la princesse autour de son cou, à ses oreilles et sur la tête ?

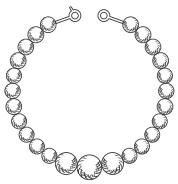

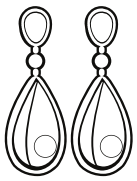

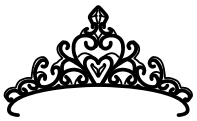

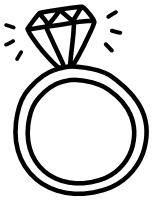

MATHÉMATIQUES

Colore le bon nombre de bijoux.

1	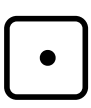	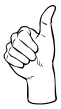	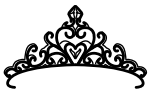	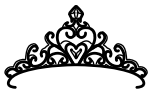	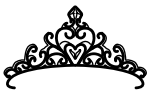	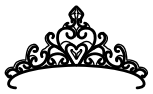
2	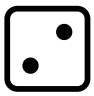	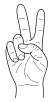	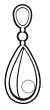	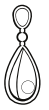	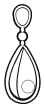	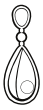
3	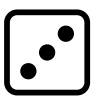	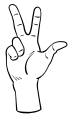	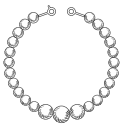	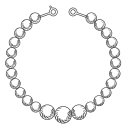	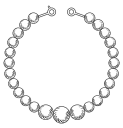	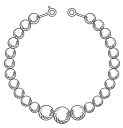

Nom prénom :

CYCLE 1

OBSERVATION GUIDÉE

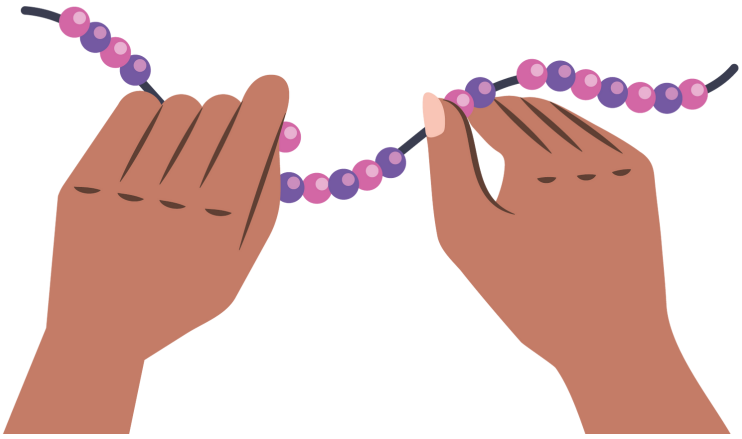

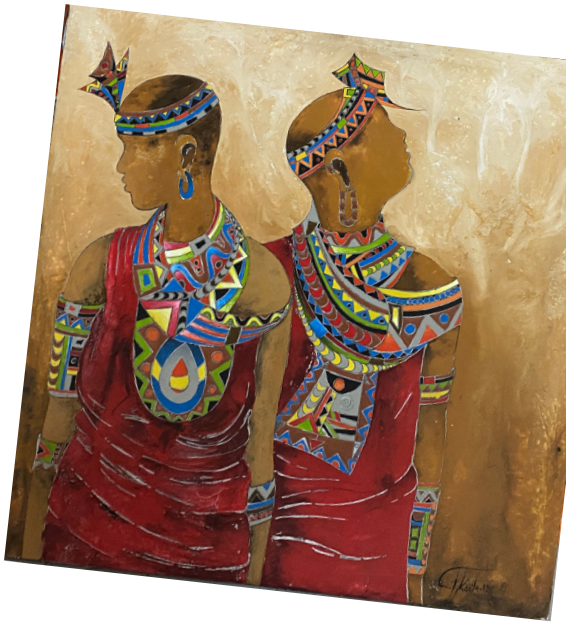

Avec quoi les Massaï fabriquent leurs bijoux ?

MATHÉMATIQUES

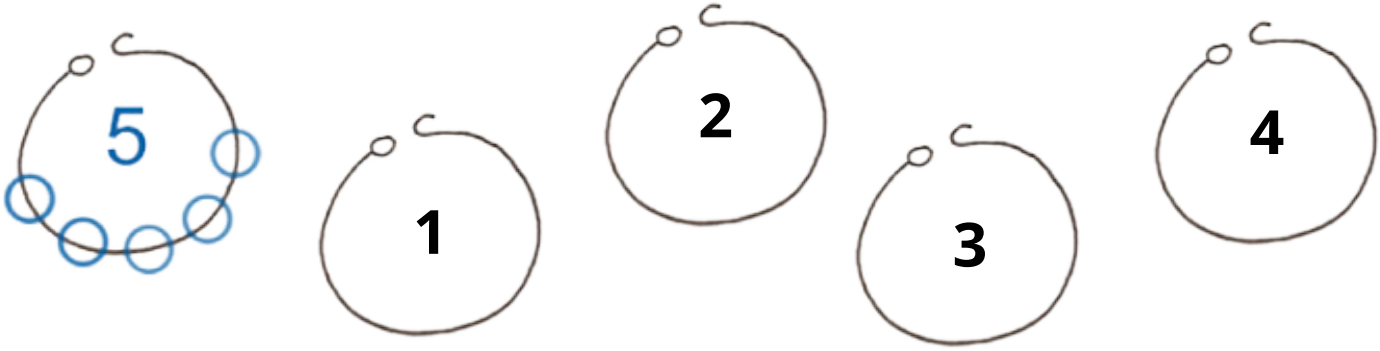

GRAPHISME

Colore les perles avec les bonnes couleurs en respectant l'ordre

Aide l'homme Massaï à faire son collier.
Dessine le bon nombre de perles

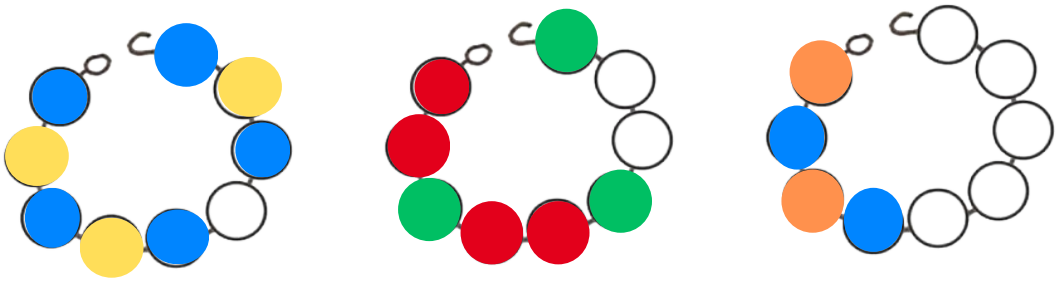

OBSERVATION

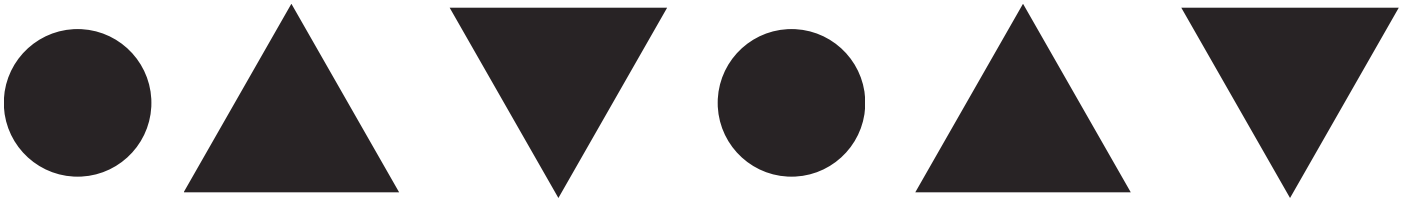

Entoure les rond en BLEU
Entoure les triangle en ROUGE